Iníciate

Problemas de comparación 5 (CM5)

Nayara está recogiendo el puzle de su hermanito pequeño.

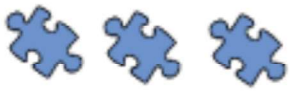

Recoge estas últimas piezas.

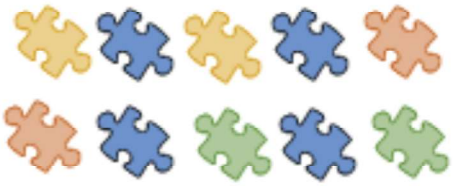

Ahora la caja tiene...

¿Cuántas piezas había en la caja antes de meter las últimas?

☐ ○ ☐ = ☐

Problemas de comparación 6 (CM6)

Álex tiene una colección de peonzas.

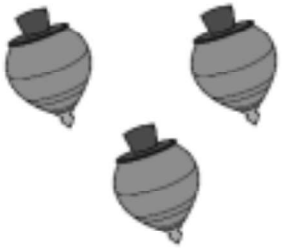

Se le rompen

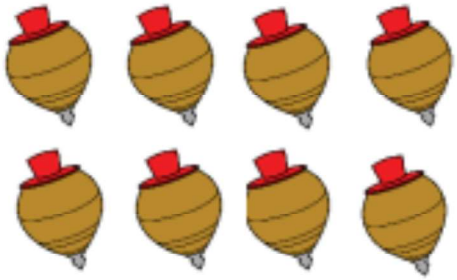

Ahora tiene...

¿Cuántas peonzas tenía su colección antes de que se le rompiese ninguna?

☐ ○ ☐ = ☐

Problemas de igualación 4 (IG4)

En un supermercado hay 25 pimientos rojos. Si vendiera 12 pimientos verdes, habría la misma cantidad de pimientos rojos que verdes. ¿Cuántos pimientos verdes hay en el supermercado?

Hay 25 pimientos rojos

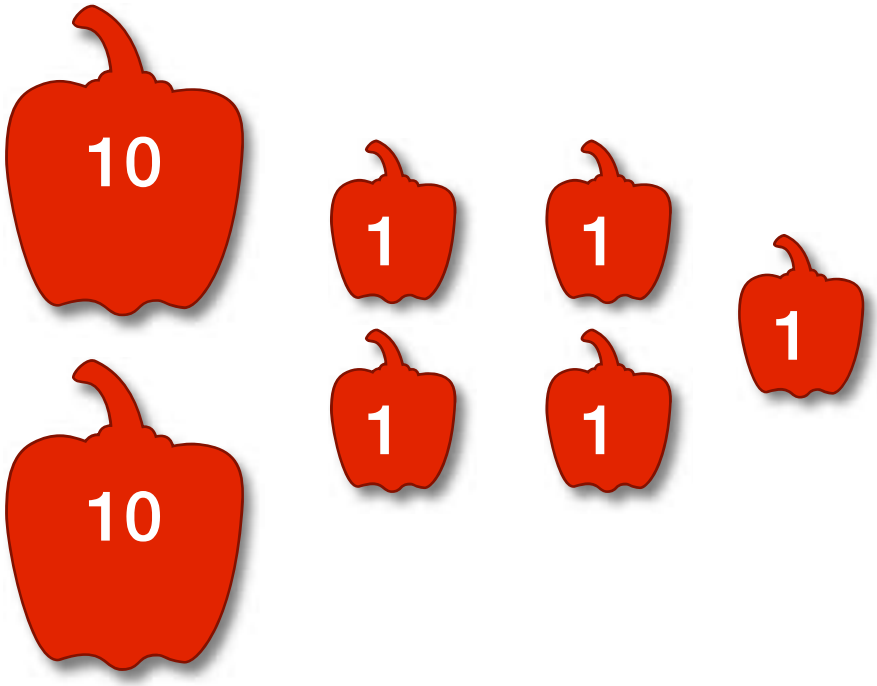

Si vendiera 12 pimientos verdes habría la misma cantidad de pimientos rojos

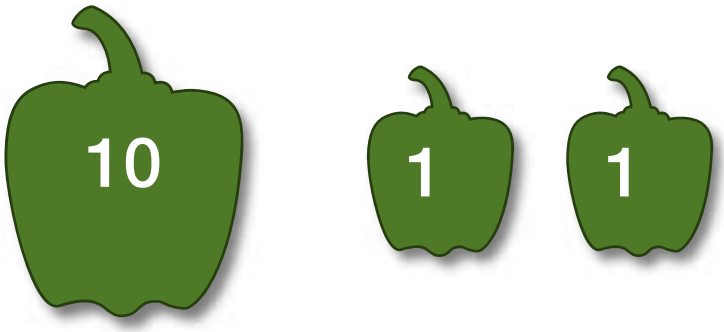

¿Cuántos pimientos verdes hay en el supermercado?

Avanza

Problemas de comparación 5 (CM5)

Este año han llegado 21 personas nuevas al colegio. Ahora somos 141. ¿Cuántos éramos antes de que llegara el nuevo alumnado?

21 personas nuevas	21
Ahora somos 141	141
¿Cuántos éramos antes?	

Problemas de comparación 6 (CM6)

Mi padre tiene 41 años y tiene 27 años menos que mi abuela ¿Cuántos años tiene mi abuela?

Mi padre tiene 41 años	41
27 años menos que mi abuela	27
¿Cuántos años tiene mi abuela?	

Problemas de igualación 4 (IG4)

Juan tiene 17 euros. Si Rebeca perdiera seis euros, tendría los mismos que Juan. ¿Cuántos euros tiene Rebeca?

Juan tiene 17€	17
Si Rebeca perdiera 6€	6
¿Cuántos € tiene Rebeca?	

Avanza un poco más

Problemas de comparación 5 (CM5)

En una tienda de deportes han vendido este mes 185 camisetas y 68 pantalones, mientras que el mes pasado vendieron 250 camisetas y 77 pantalones. ¿Cuántas camisetas más deberían de vender este mes para vender tantas como el mes pasado?

Camisetas este mes	Pantalones este mes	Camisetas mes pasado	Pantalones mes pasado
185	68	250	77
¿Cuántas camisetas más deberían de vender este mes para vender tantas como el mes pasado?			

Problemas de comparación 6 (CM6)

Jaime ha regalado a su hermana 250 cm de hilo para hacer pulseras. A él aún le quedan 320 cm. ¿Cuántos cm tenía antes de regalar ninguno?

Regalado	Le quedan
250 cm	320 cm
¿Cuántos cm tenía antes de regalar ninguno?	

Problemas de igualación 4 (IG4)

Una lavadora cuesta 372 euros. Si una secadora costase 125 euros menos el precio sería igual al de la lavadora. ¿Cuánto cuesta la secadora?

Lavadora	Si costase 125€ menos sería igual a la lavadora
372 €	125 €
¿Cuánto cuesta la secadora?	

Inventa, crea y razona

Observa el siguiente enunciado y la solución e indica qué le faltaría para convertirlo en un problema.

En la sección infantil de la biblioteca hay 55 personas. ¿Cuántas personas más hay en la sección infantil que en la juvenil?
Solución: En la sección infantil hay 25 personas más que en la juvenil, y en esta 15 menos que en la de adultos.
Falta: