ACTIVIDADES 1ª parte

O RELEVO TERRESTRE

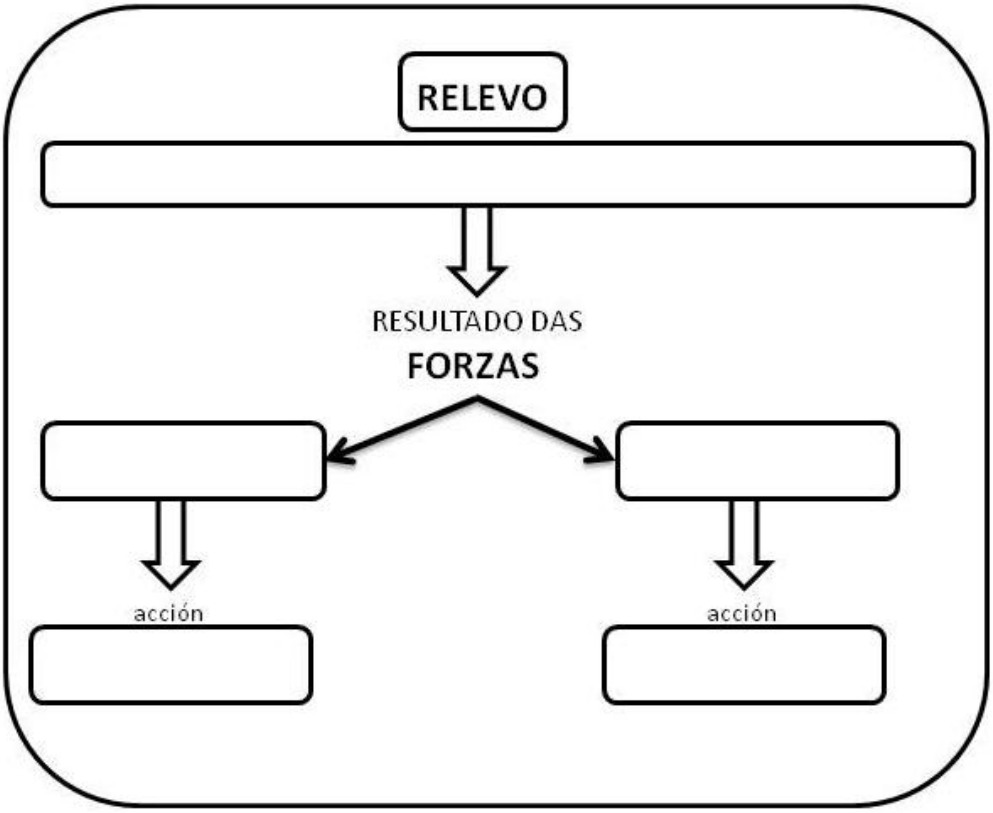

1.- Define o concepto de relevo.

2.- O relevo é o resultado de dúas forzas. ¿Cales? ¿Qué función ten cada unha delas?

3.-

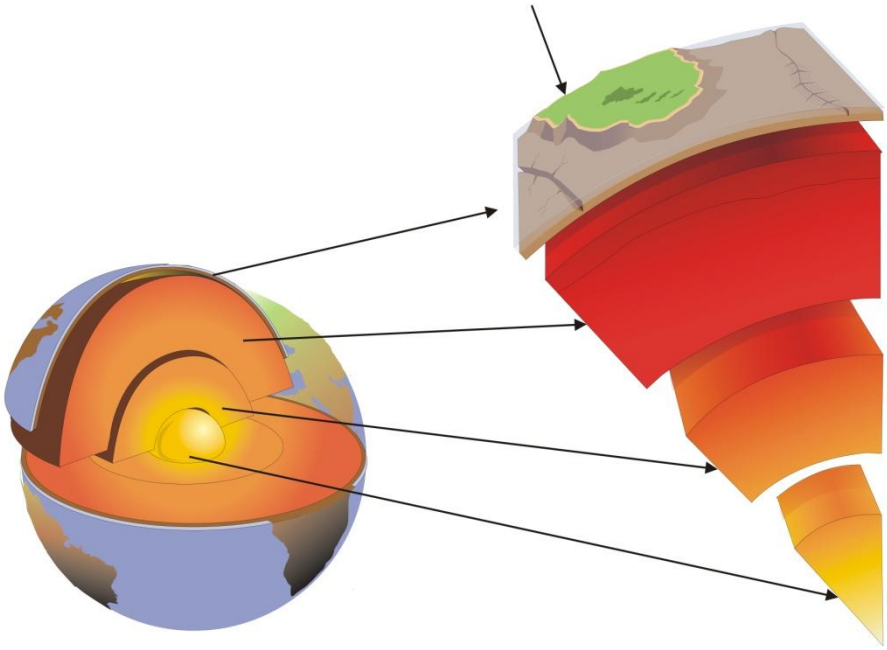

Completa a seguinte imaxe coas partes máis importantes da estrutura da Terra.

4.- Pensa sobre a imaxe: ¿Onde hai máis temperatura: na parte máis interior ou na máis externa?¿Que consecuencia pensas que terá isto sobre as rochas?

5.-

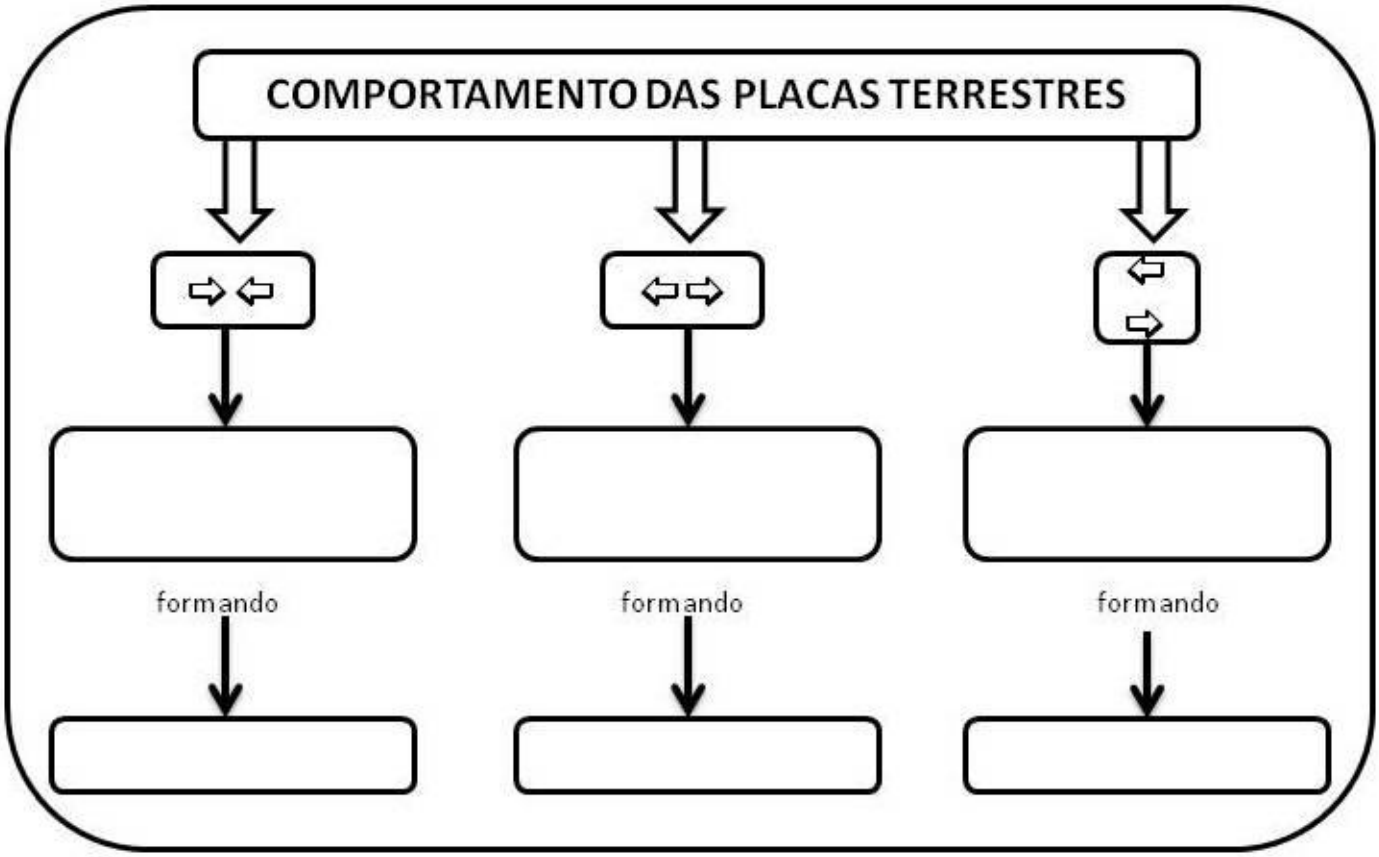

Completa:

A biosfera está formada pola:

- _____ ⇨ composta por _____
- _____ ⇨ composta por _____
- _____ ⇨ composta por _____

6.- Explica que é:

- ✓ Placas tectónicas ou _____: _____
  _____
  _____
- ✓ Deriva continental : _____
  _____
  _____

7.- Mapa placas tectónicas:

- ✖ Nome das placas:
  - _____
  - _____
  - _____
  - _____
  - _____
  - _____
  - _____
  - _____
  - _____
  - _____

- _____
- _____
- _____

- Pon 2 exemplos de placas que choquen entre sí:
  - _____
  - _____
- Pon 2 exemplos de placas que se separen:
  - _____
  - _____
- Pon un exemplo de placas que se movan loxitudinalmente:
  - _____
- Pon un exemplo de lugar onde:
  - Se forme unha dorsal oceánica: _____
    ¿Por qué aí?_____
    _____
  - Se forme unha cordilleira: _____
    ¿Por qué aí?_____
    _____
  - Haxa unha falla: _____
    ¿Por qué aí?_____
    _____
- Busca 2 países de dous continentes diferentes onde haxa terremotos e explica o por que.
  - _____ : _____
    _____
  - _____ : _____
    _____

8.- As placas terrestres. ¿Cómo se formaron os continentes?

- ¿Qué idade aproximada ten a Terra?_____
- ¿Qué diferencia hai entre o 1º e o 3º mapa, é decir, na actualidade?

_____
_____
_____
_____

- Indica os continentes que se separan e os que se achegan.

_____
_____
_____
_____

- Explica que lles ocorreu a estes lugares:
  - India: _____
  - Australia: _____

9.-

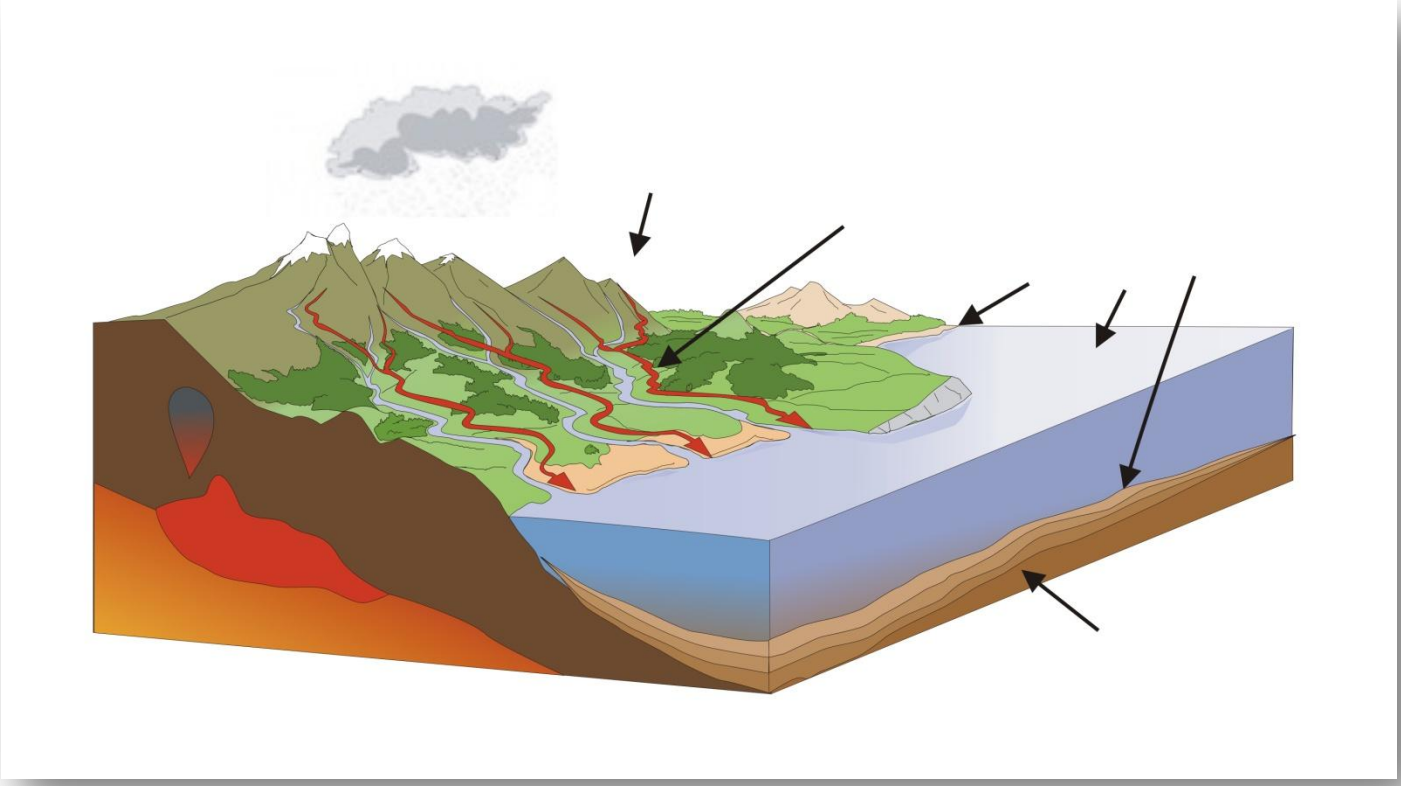

Completa esta imaxe do ciclo da erosión:

10.-

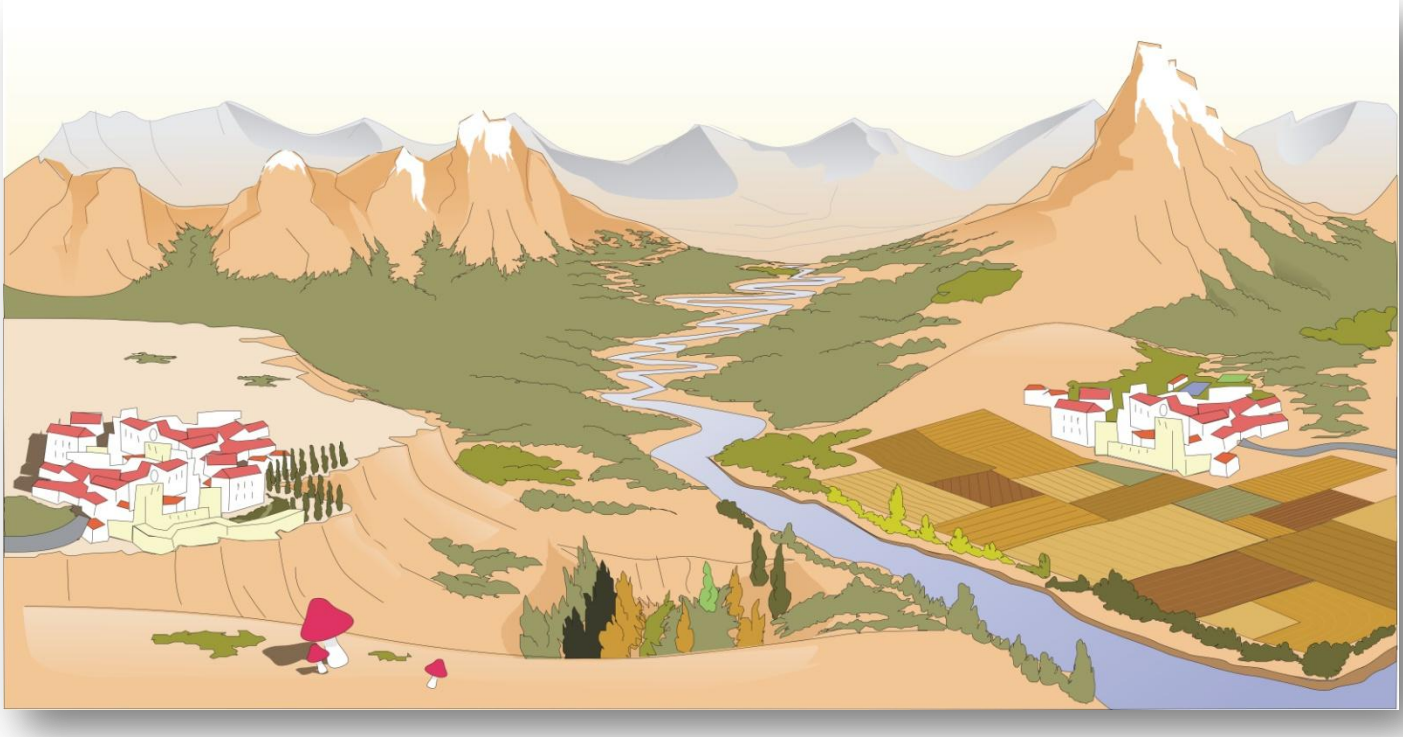

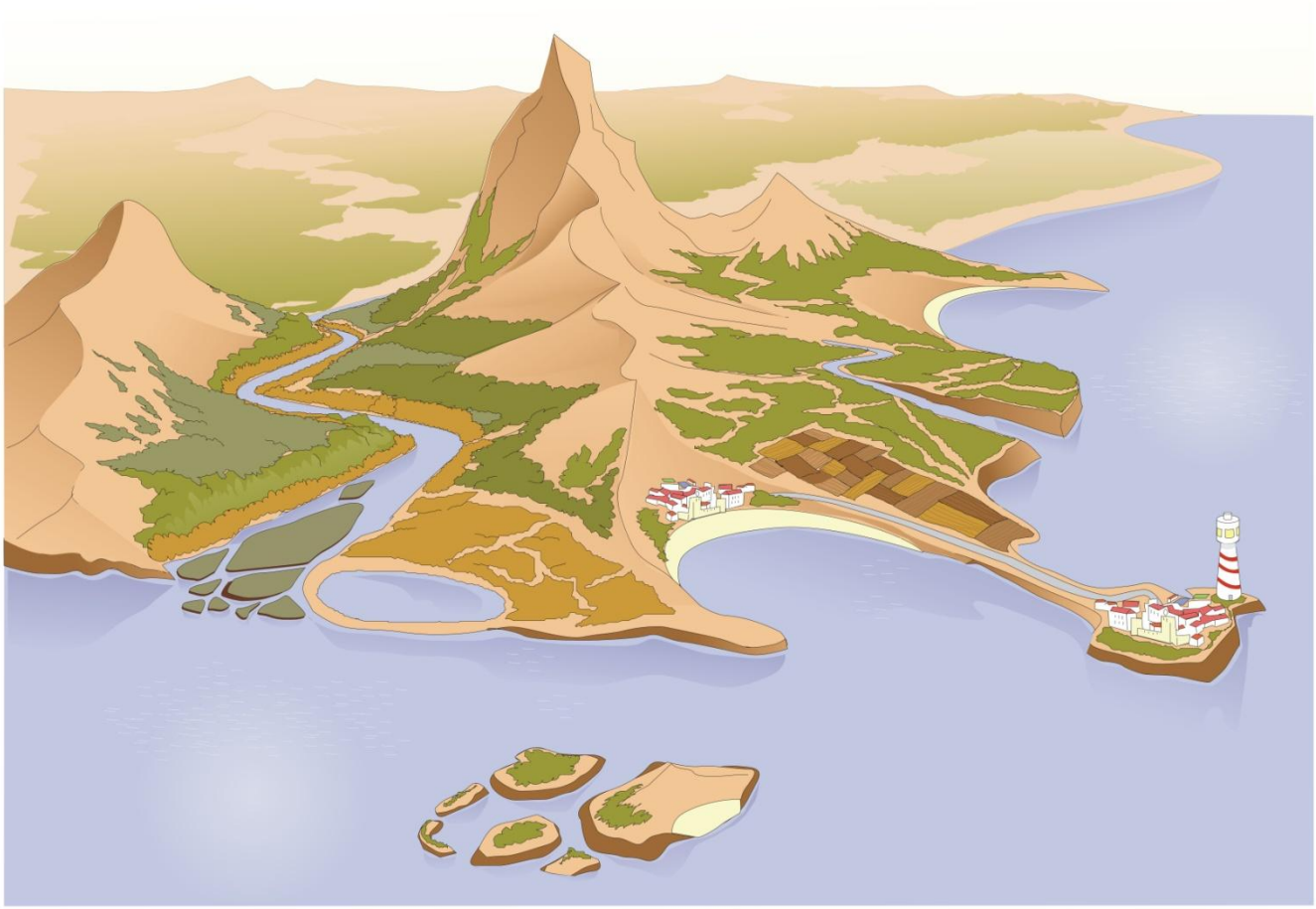

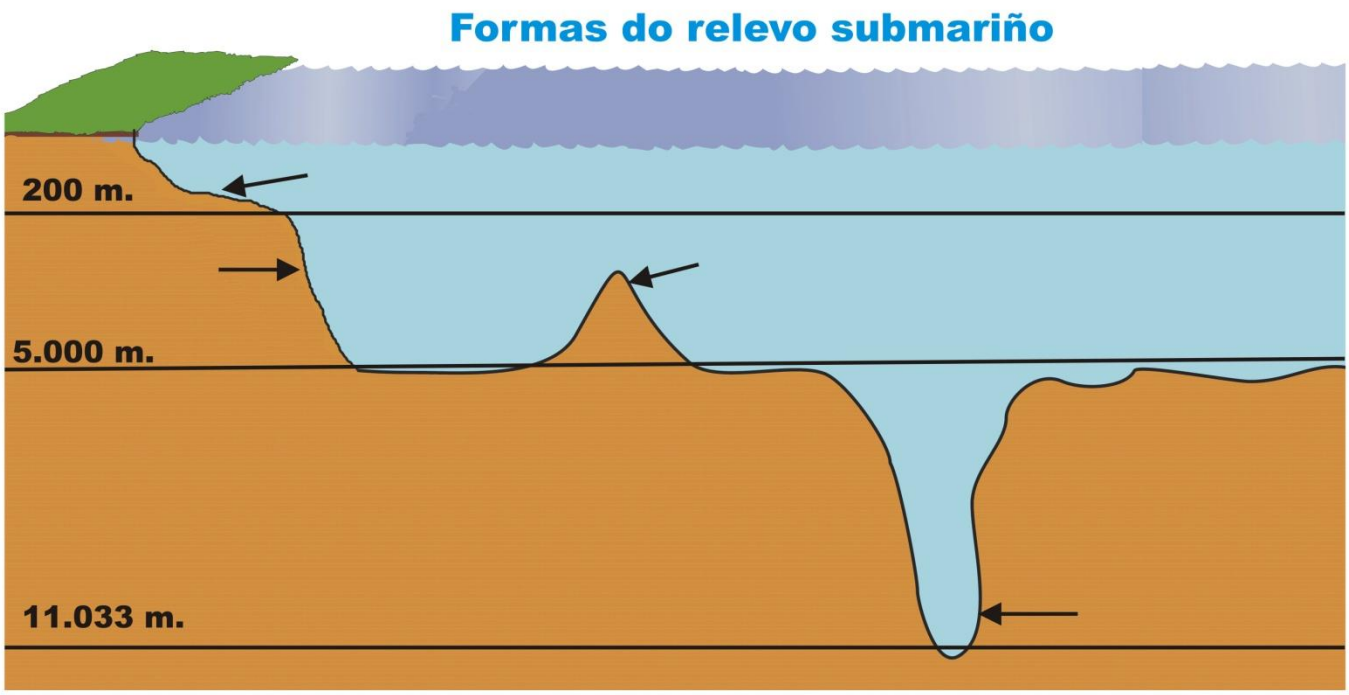

Completa a seguinte imaxe co nome das formas máis importantes do relevo:

Formas do relevo submariño
200 m.
5.000 m.
11.033 m.

11.- Explica a diferenza entre …

- … chaira e meseta: _____
  _____
- … macizo e cordilleira _____
  _____
- … península e cabo : _____
  _____
- … ría e fiorde: _____
  _____
- … golfo e baía: _____
  _____