cREAgal

POLÍGONOS ESCONDIDOS

Busca 4 cuadriláteros que se encuentren a tu alrededor. Cuando los encuentres, dibújalos y clasifícalos como paralelogramos, trapecios o trapezoides. Si se trata de algún paralelogramo, indica cuál:

"Polígonos escondidos (2)" del proxecto *cREAgal*, se publica con Licencia Creative Commons Reconocimiento No-comercial Compartir igual 4.0